DIAGRAMME 01

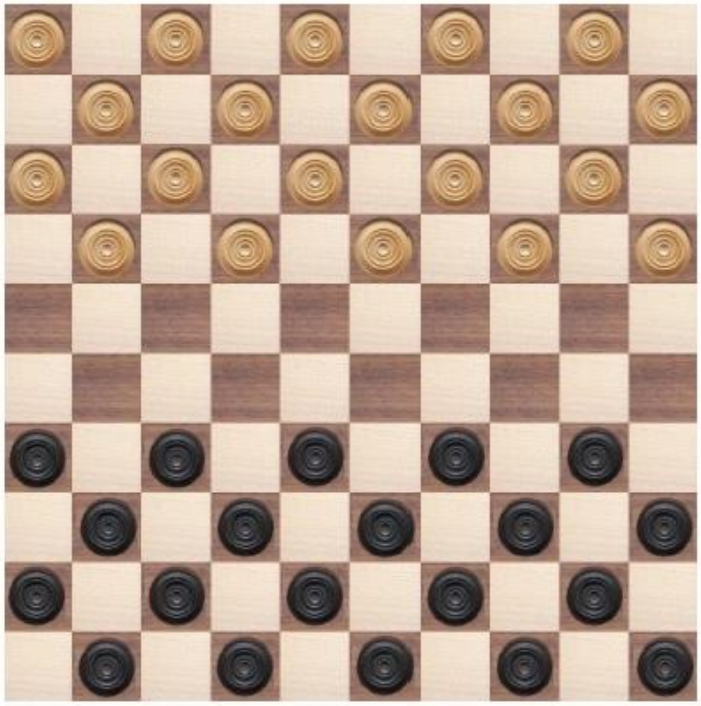

Famille Matériel / Notation

La symétrie du damier est elle respectée ?
Pourquoi ?

Oui ? - Non ?

Grand mère

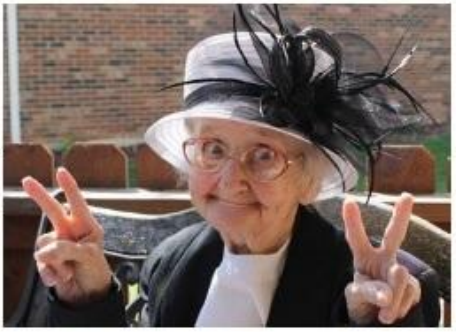

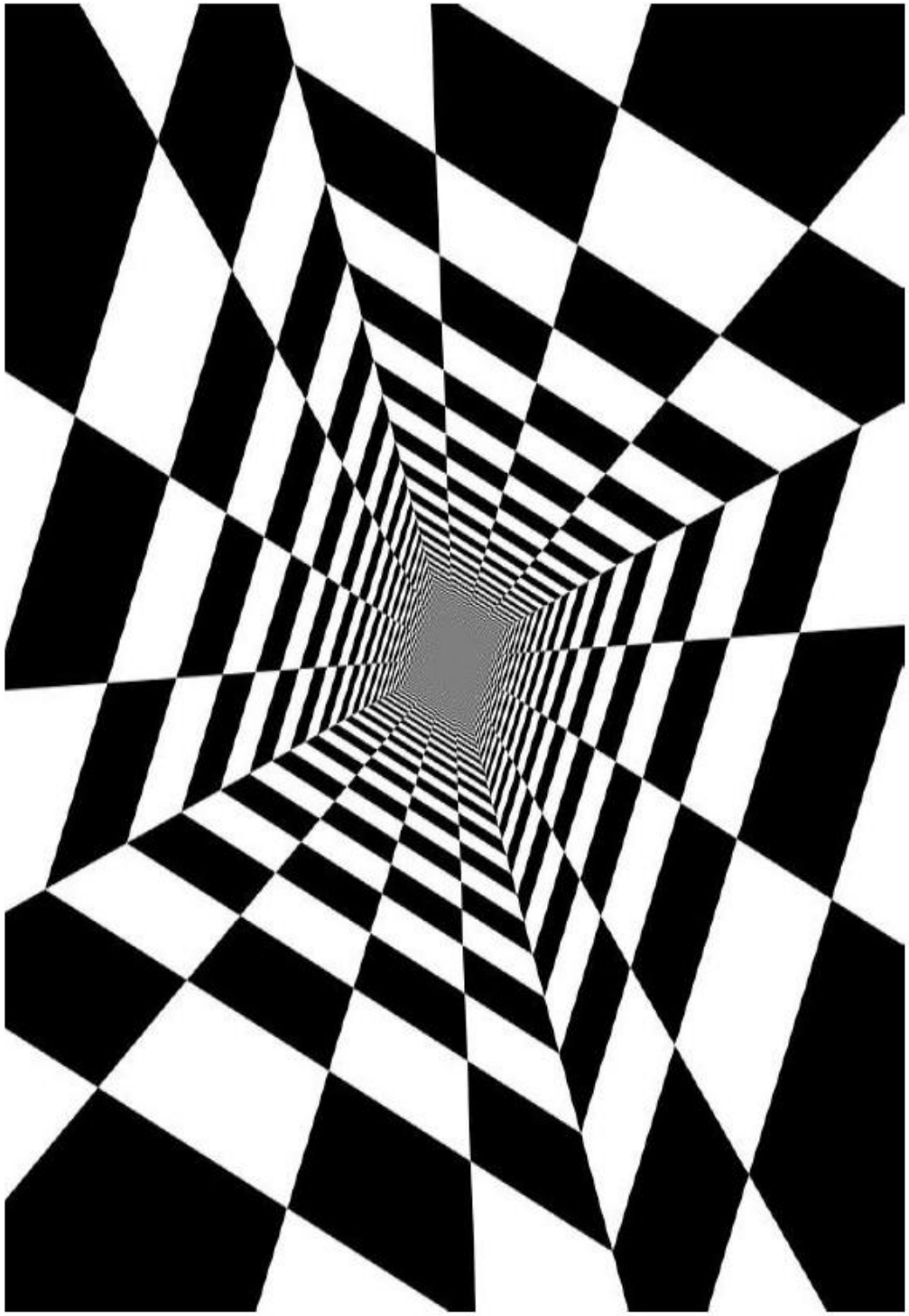

DIAGRAMME 02

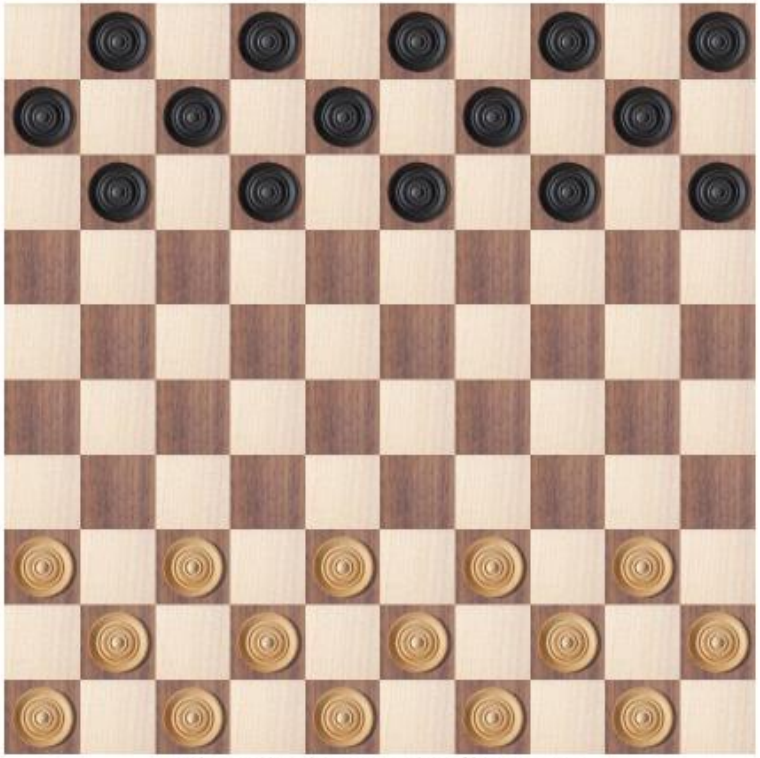

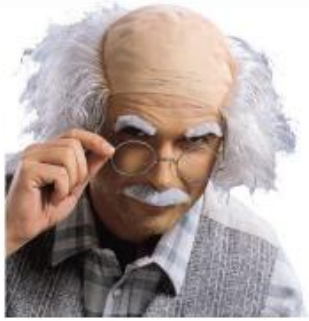

DIAGRAMME 03

Famille Matériel / Notation

Le nombre de pièces est il exact ?

Pourquoi ?

Oui ? Non ?

Grand père

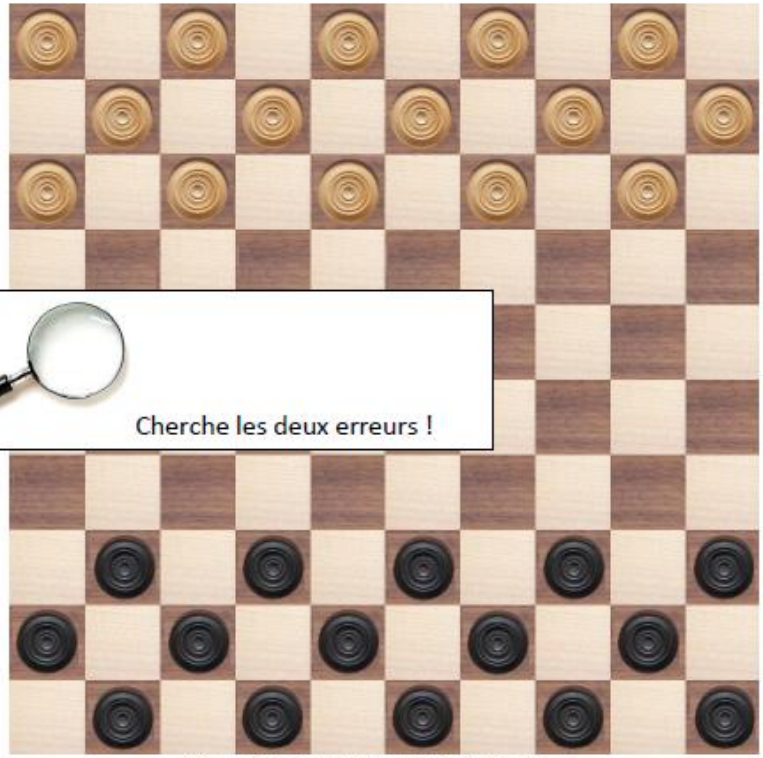

Famille Matériel / Notation

Le damier comporte deux erreurs : Lesquelles ?

A :

B :

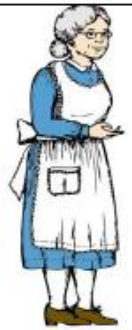

Mère

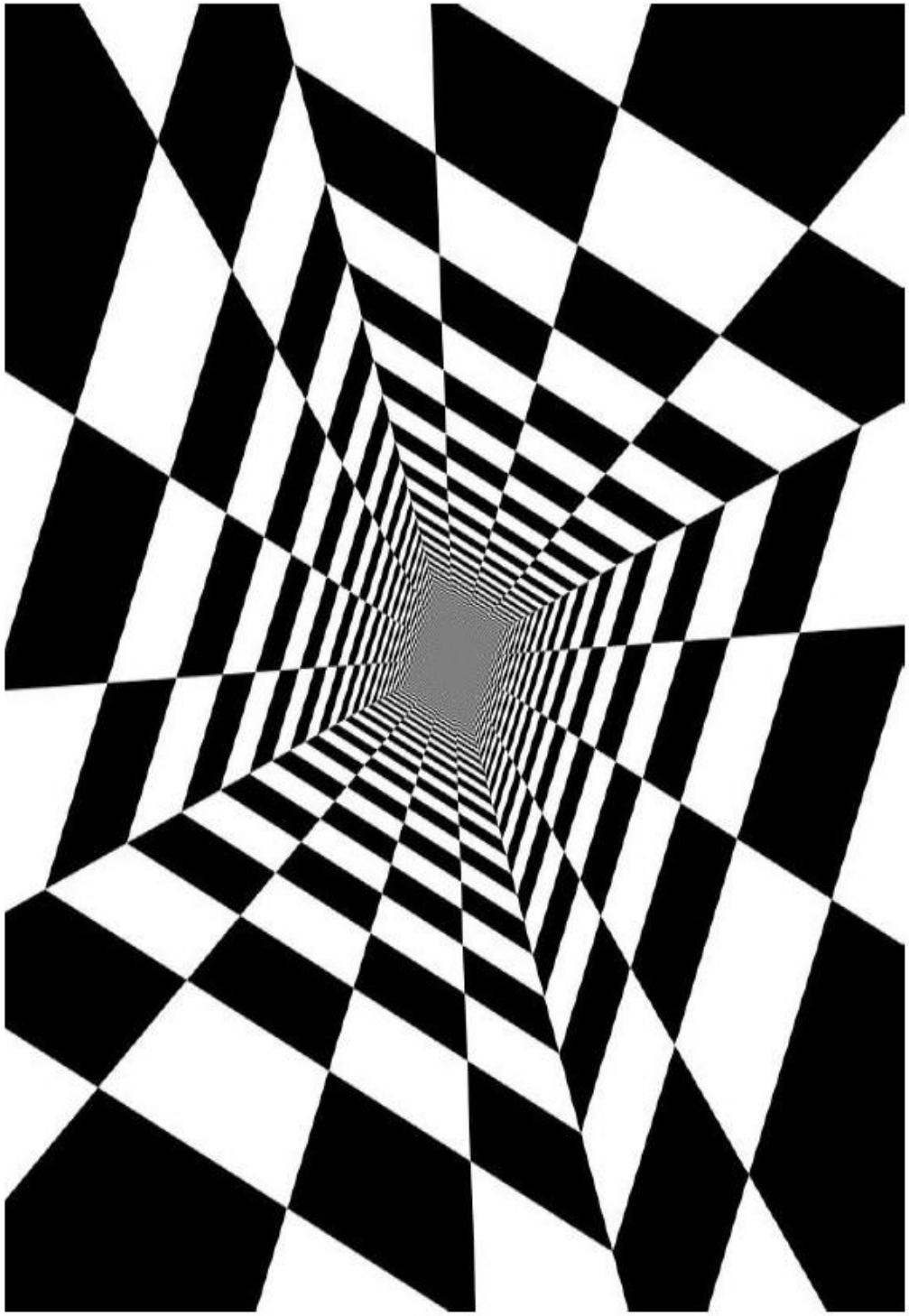

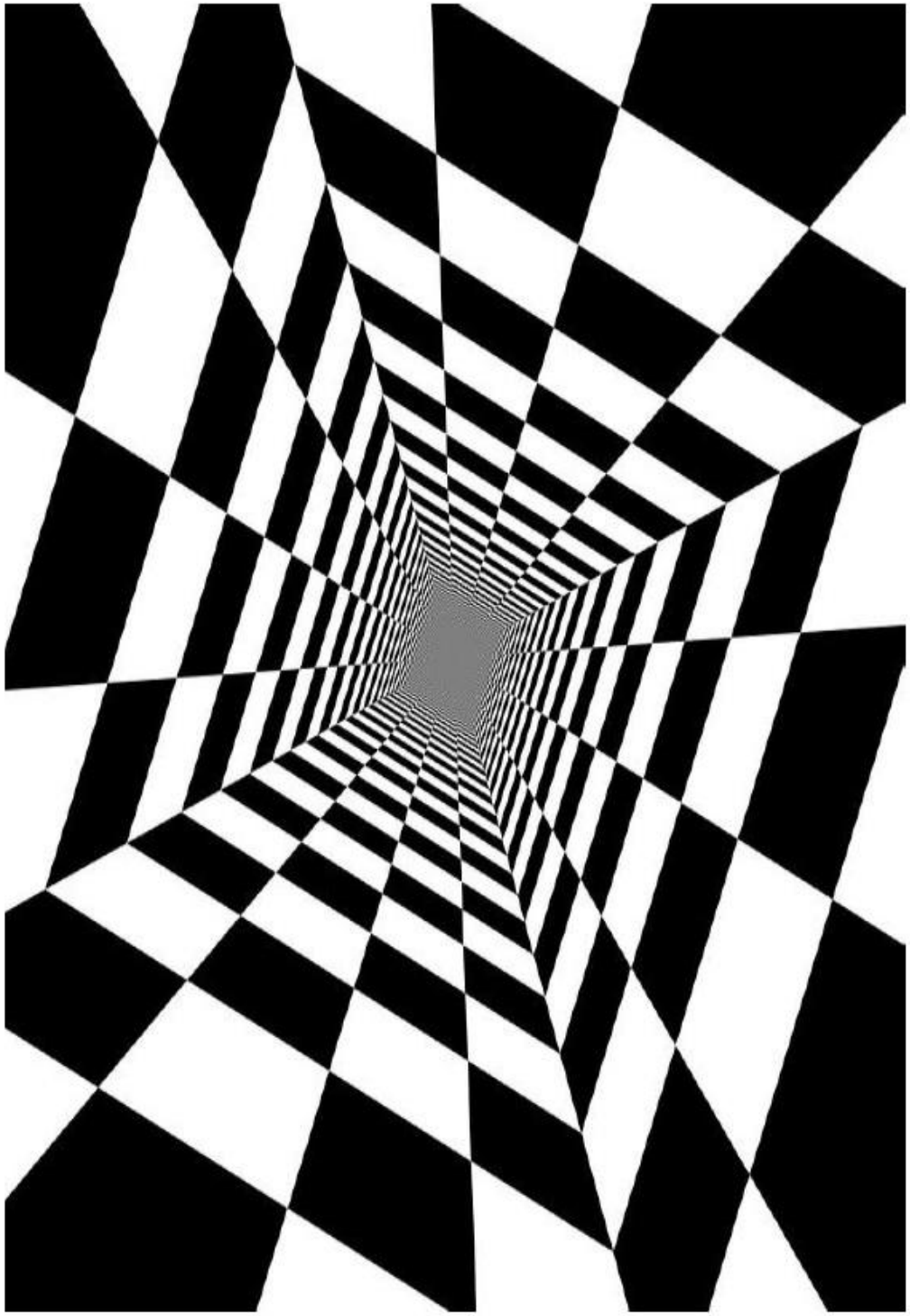

DIAGRAMME 04

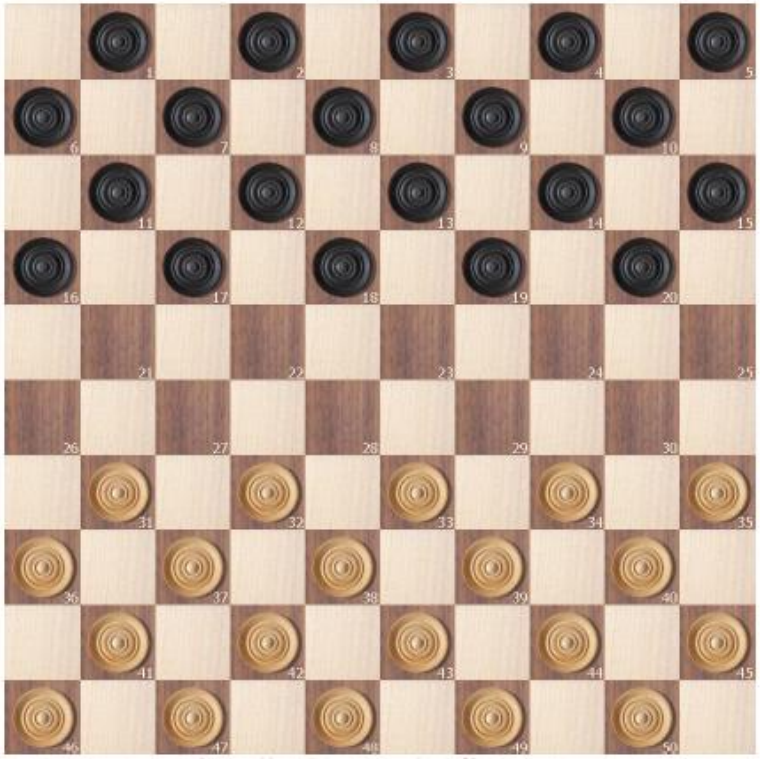

Famille Matériel / Notation

Le damier est il correct ?

Oui ? Non ?

Les blancs commencent en premier ?

Oui ? Non ?

Père

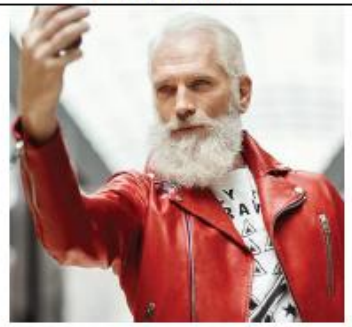

DIAGRAMME 05

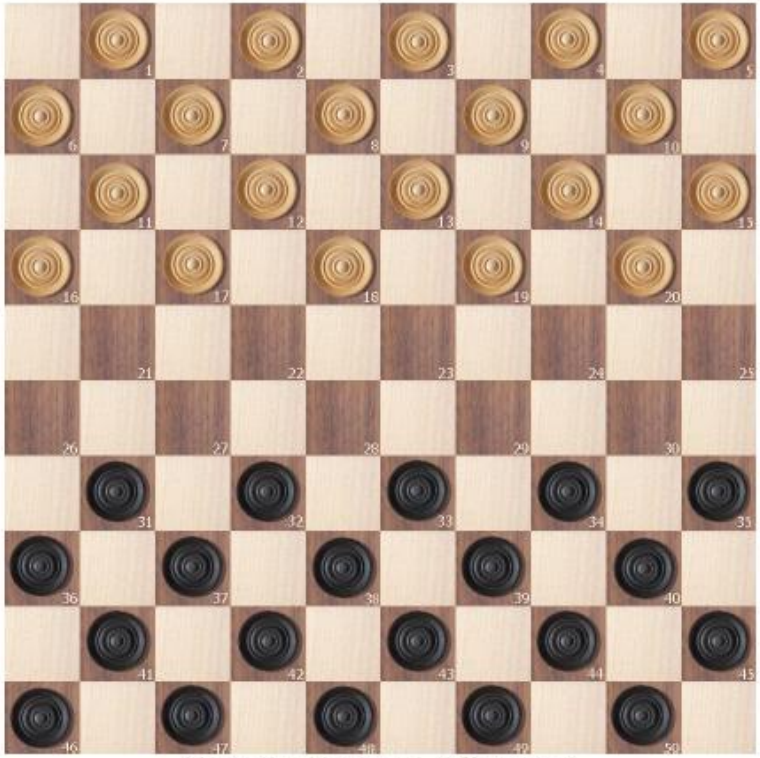

Famille Matériel / Notation

La numérotation et la place des pions est elle correcte au regard de la numérotation ?

Oui ? Non ?

Pourquoi ?

Fille

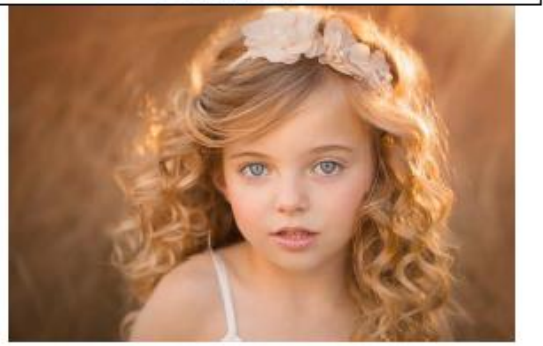

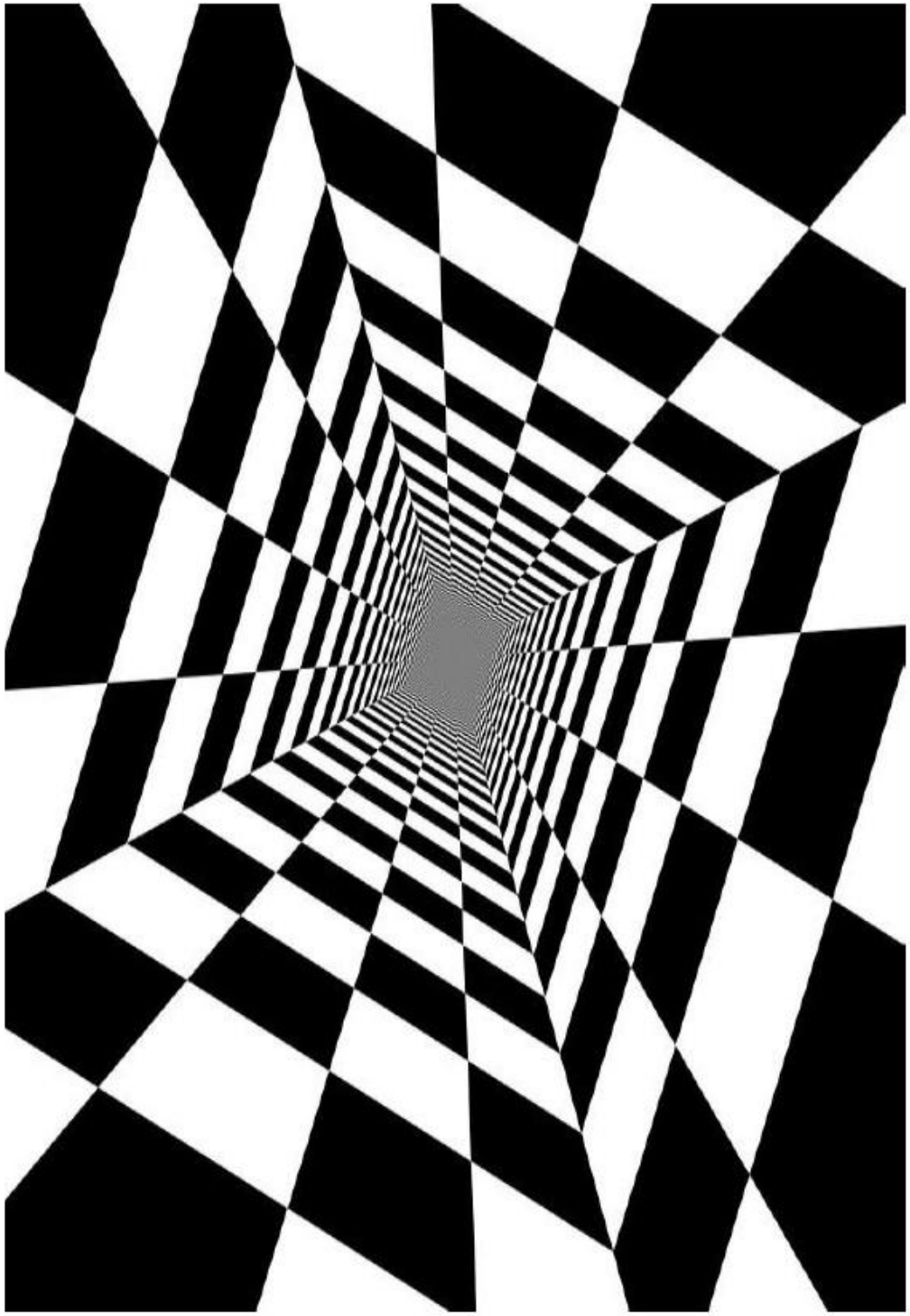

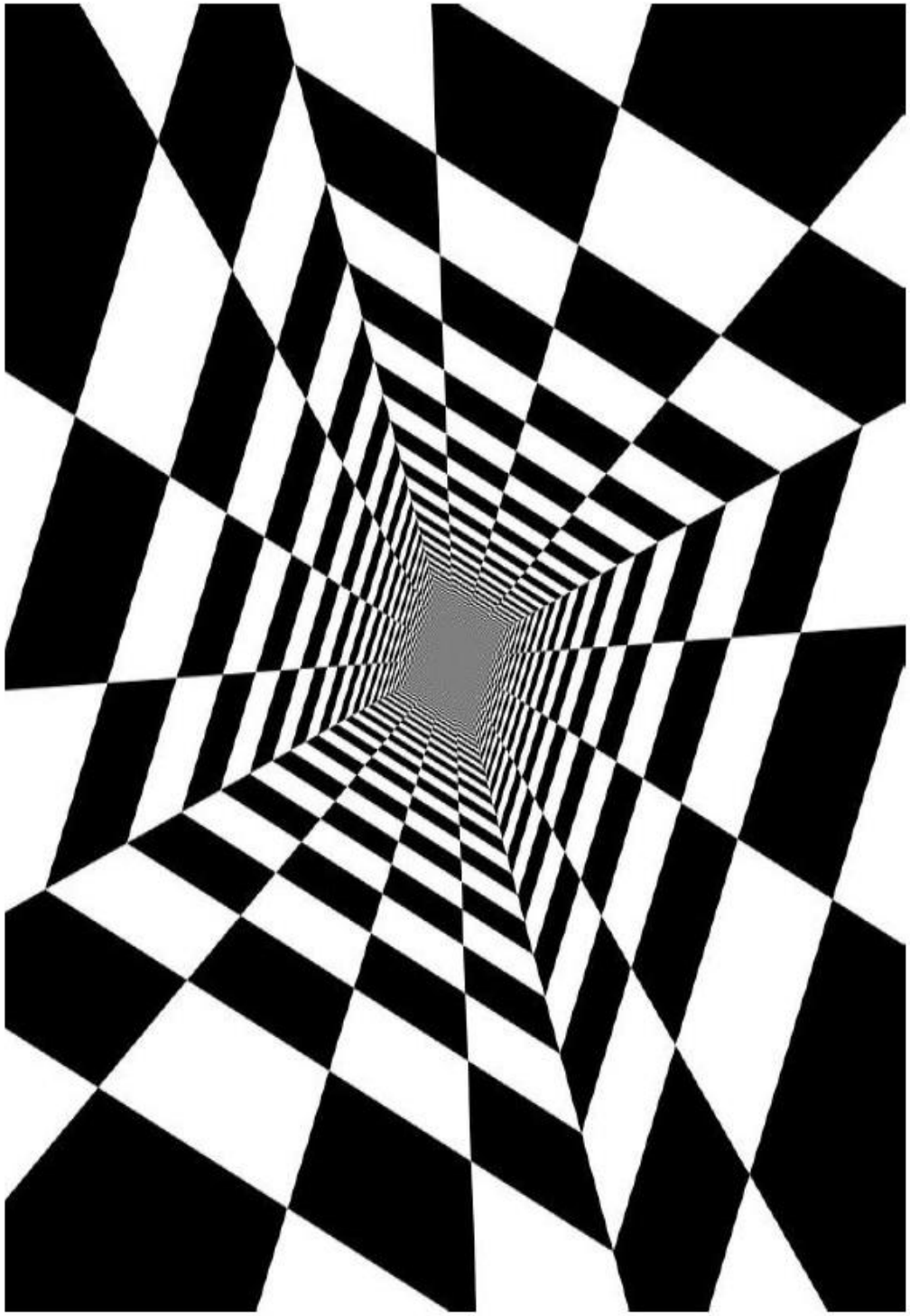

DIAGRAMME 06

Seilh Damier Club
07 28 86 33 25

Auteur de la saisie : Toto

Tournoi : Amical / Blagnac — Temps : 1 h 20 + 1 mn

Date : 21/03/2020 — Ronde : 1

Blanc : Toto — h 1 h 20

Temps restant

Noirs : Denis — h 1 h 05

Résultat : 2 - 0

1. 34-30	20-25	26. 30-24	18-23		
2. 32-28	25x34	27. 24x15	23-28		
3. 39x30	19-24	28. 25-20	14x25		
4. 30x19	14x32	29. 15-10	8-12		
5. 37x28	10-14	30. 27-21	16x27		
6. 41-37	14-19	31. 38-33	29x38		
7. 37-32	5-10	32. 42x31	12-18		
8. 46-41	10-14	33. 37-32	18-23		
9. 41-37	15-20	34. 39-33	1-7		
10. 31-27	20-24	35. 43-39	7-12		
11. 44-39	18-23	36. 48-43	2-8		
12. 50-44	4-10	37. 35-30	25x34		
13. 40-34	10-15	38. 39x30	8-13		
14. 34-30	15-20	39. 30-25	13-19		
15. 30-25	13-18	40. 25-20	12-18		
16. 28-22	17x28	41. 43-39	19-24		
17. 33x4	11-17	42. 20x29	23x43		
18. 39-33	3-9	43. 49x38	18-23		
19. 4x40	19-23	44. 10-5	6-11		
20. 40x18	12x23	45. 5x6			
21. 33-28	23-29			Signatures	
22. 28-22	17x28			Blancs 2	Noirs 0
23. 32x34	7-12				
24. 44-39	12-18				
25. 34-30	24-29				

Famille Matériel / Notation

A : En compétition, la feuille de saisie est elle obligatoire ? O - N

B : Un arbitre est il obligatoire ? Oui - Non

C : La pendule se situe à droite des noirs ? Oui - NON

Fils

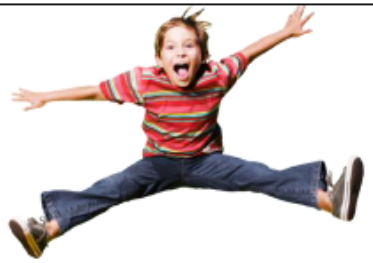