DIAGRAMME 07

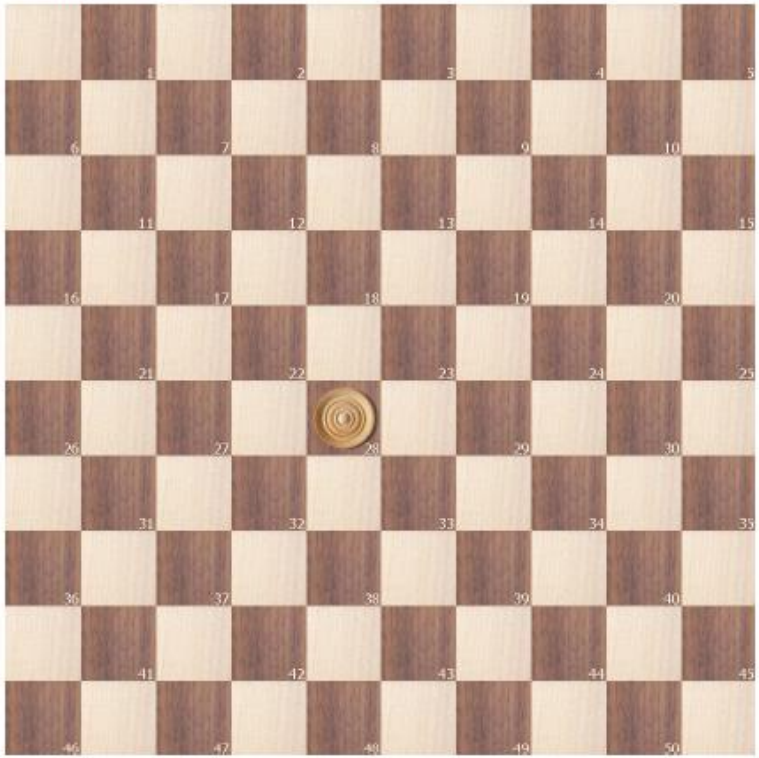

Noirs

Blancs

Famille déplacement de pion

Le pion blanc 28 peut aller en : ?????

22-23-18-27-29-32-33-38

Nommez les cases possibles .....

Grand mère

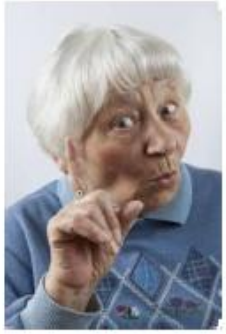

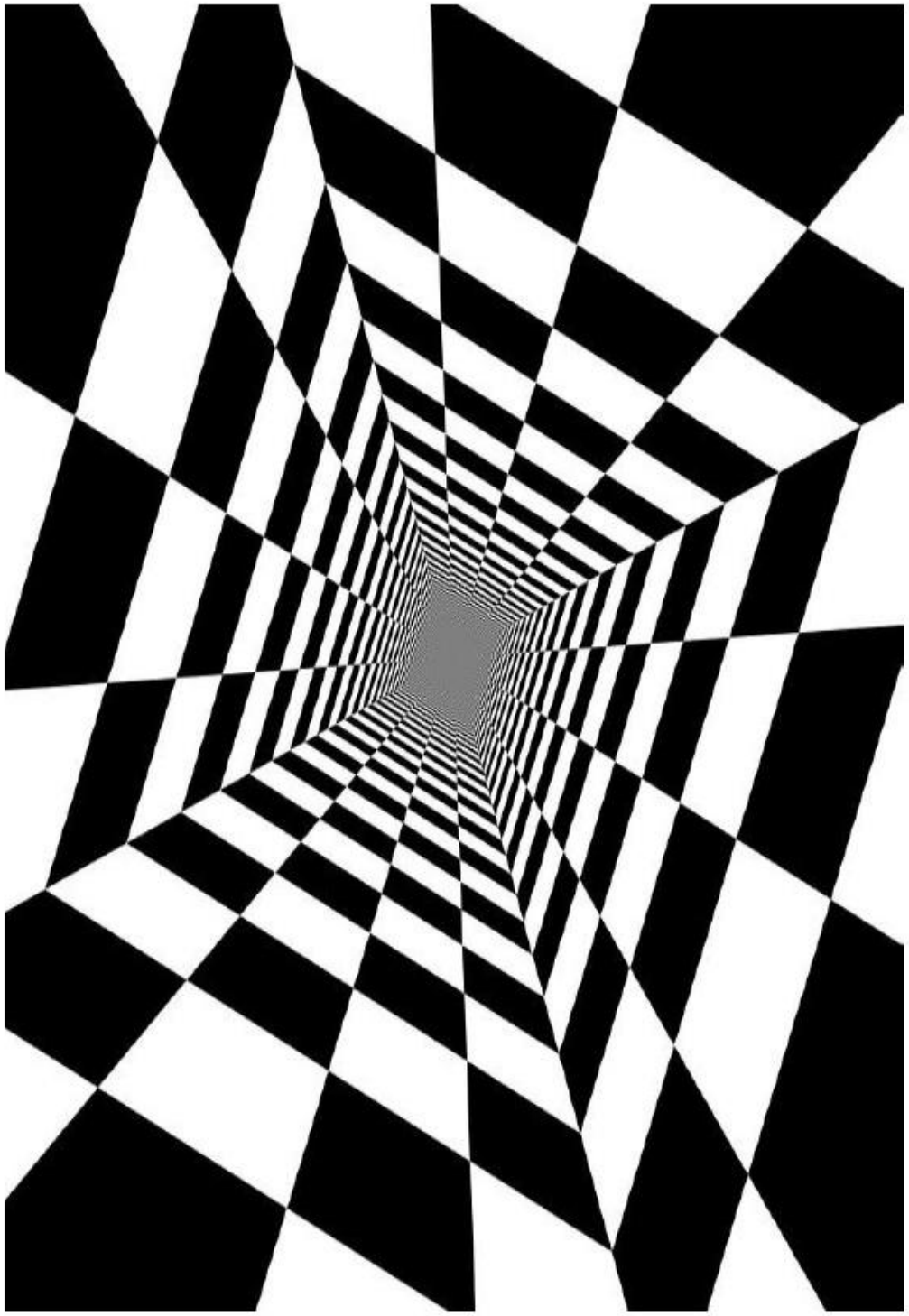

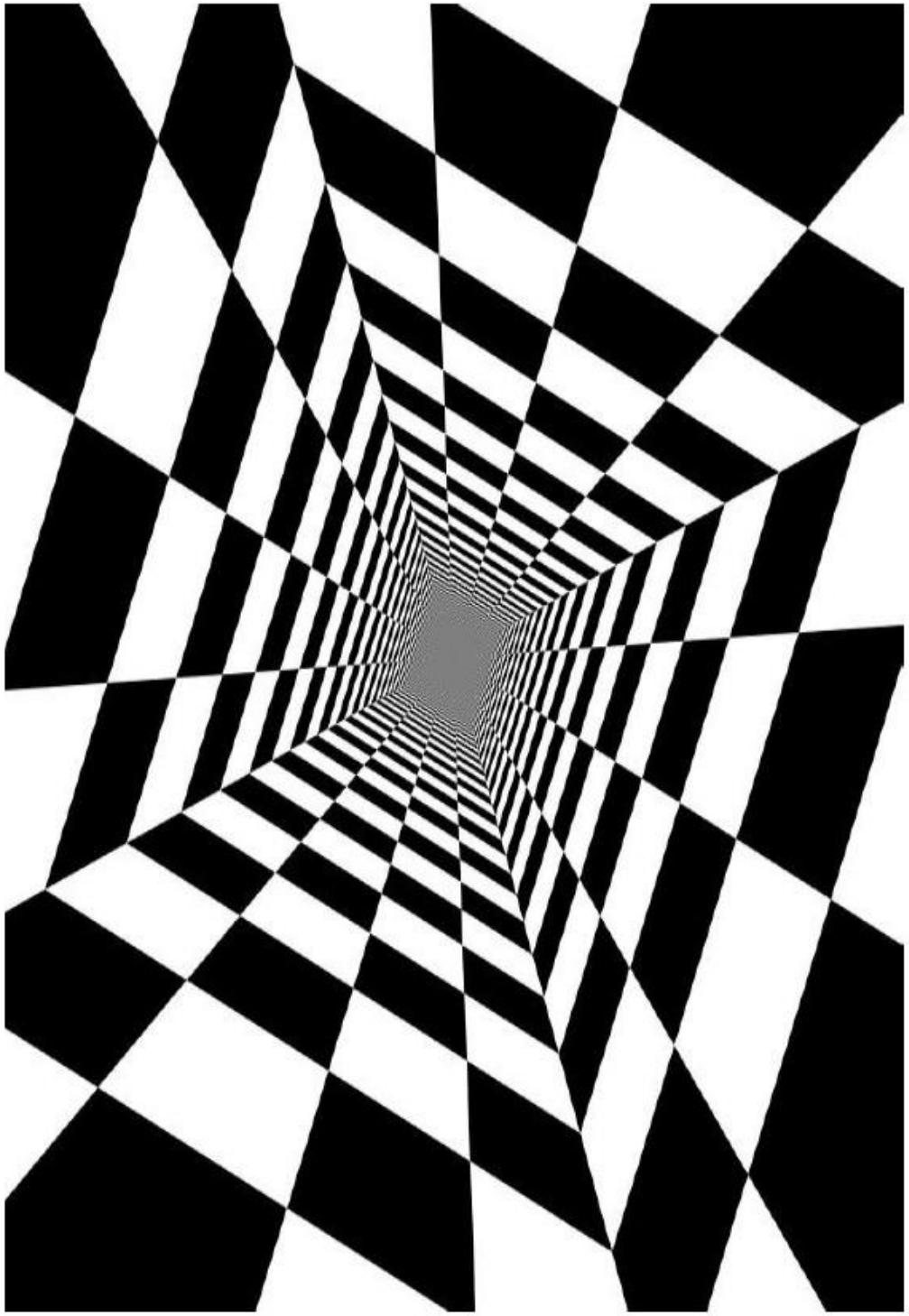

DIAGRAMME 08

Noirs

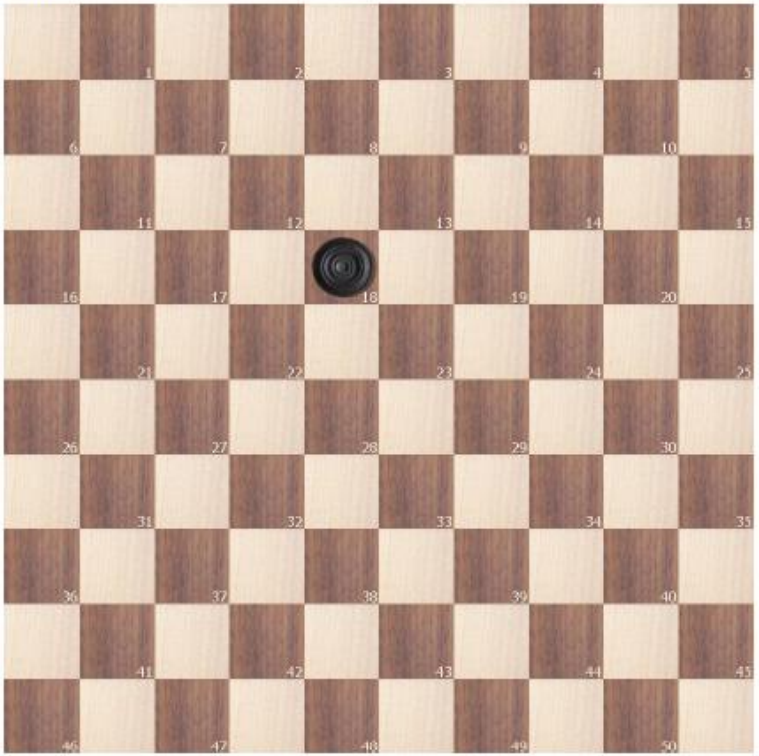

Blancs

Famille déplacement de pion

Le pion noir 18 peut aller en : ?????

12-13-17-19-22-23-28

Nommez les cases possibles .....

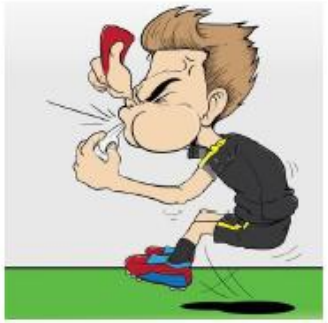

DIAGRAMME 09

Grand Père

Noirs

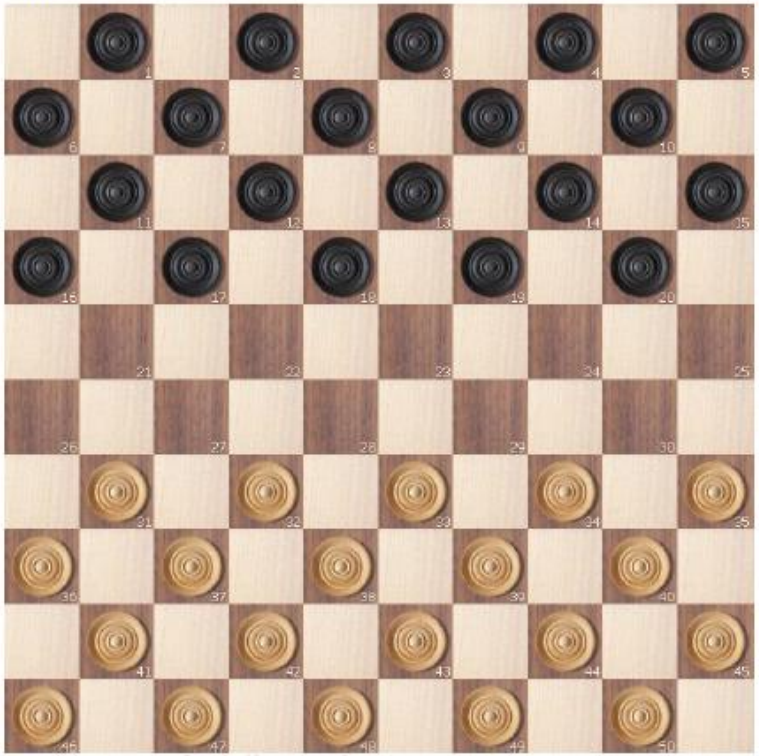

Famille Déplacement de pions

Début de la partie

Les blancs peuvent jouer 35-25 ? 34-30 ? 34-29 ? 33-29 ?

33-28 ? 32-28 ? 32-27 ? 31-27 ? 31-26 ? lequel est interdit ?

Mère

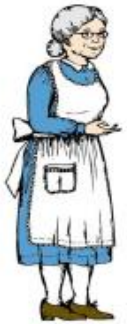

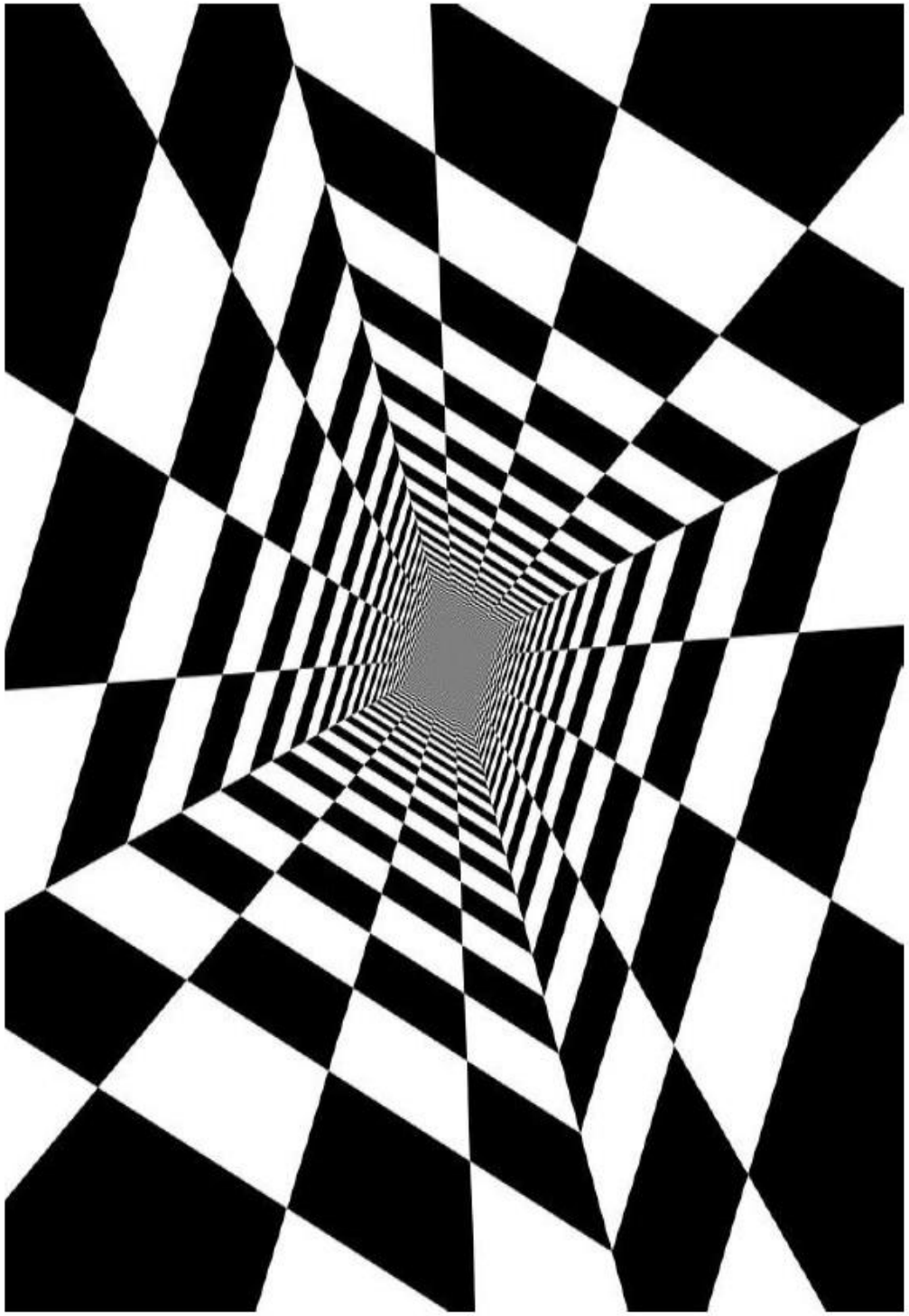

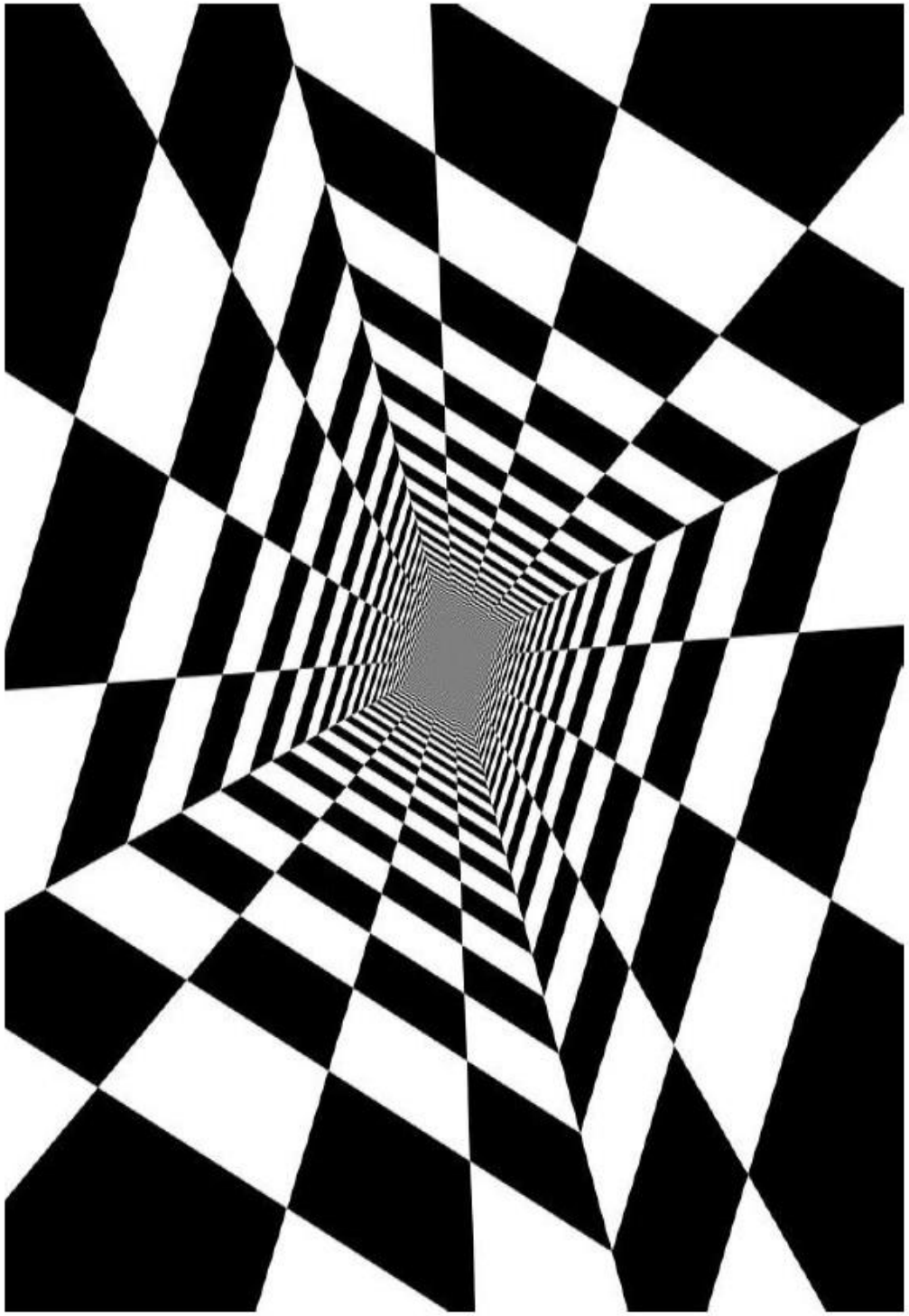

DIAGRAMME 10

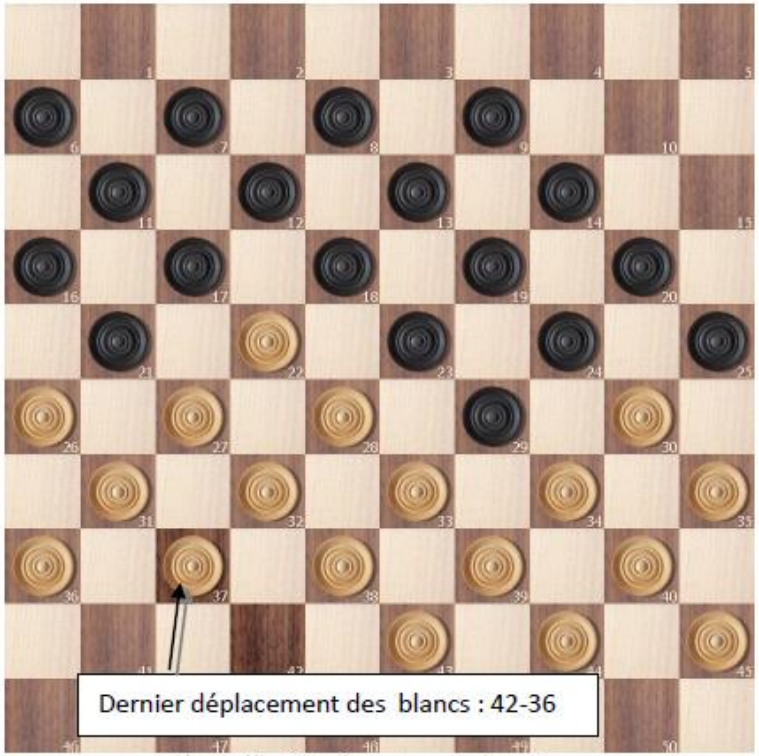

Famille Déplacement de pions

Le dernier déplacement des blancs est 42-37

Quels pions peuvent jouer les noirs ?

6-7-8-9-14-20-25 ?????????.....

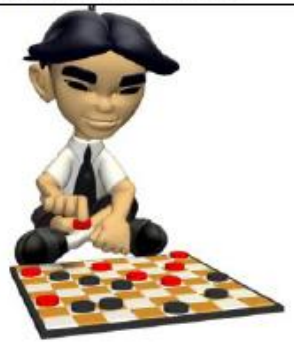

DIAGRAMME 11

Père

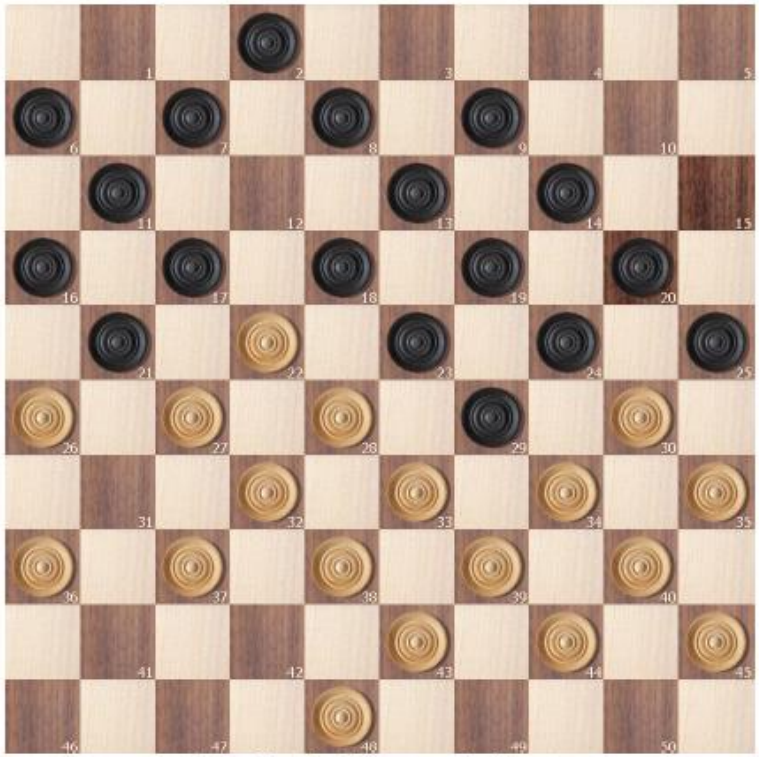

Famille déplacement de pion

Les noirs viennent de jouer 15-20

Pour gagner, avec les blancs, je dois jouer :

36-31 ? 37-31 ? 48-42 ?

Fille

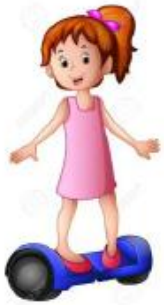

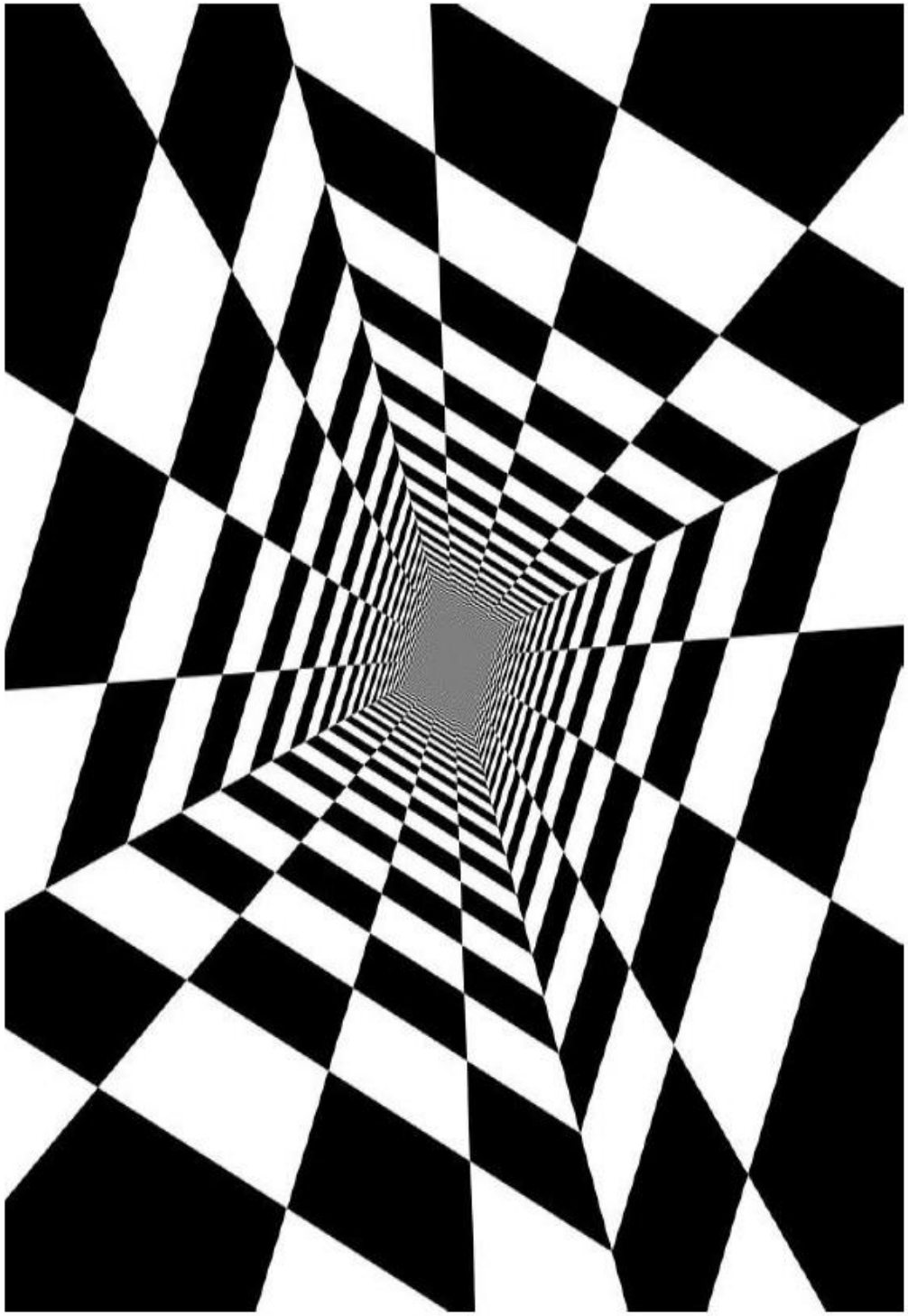

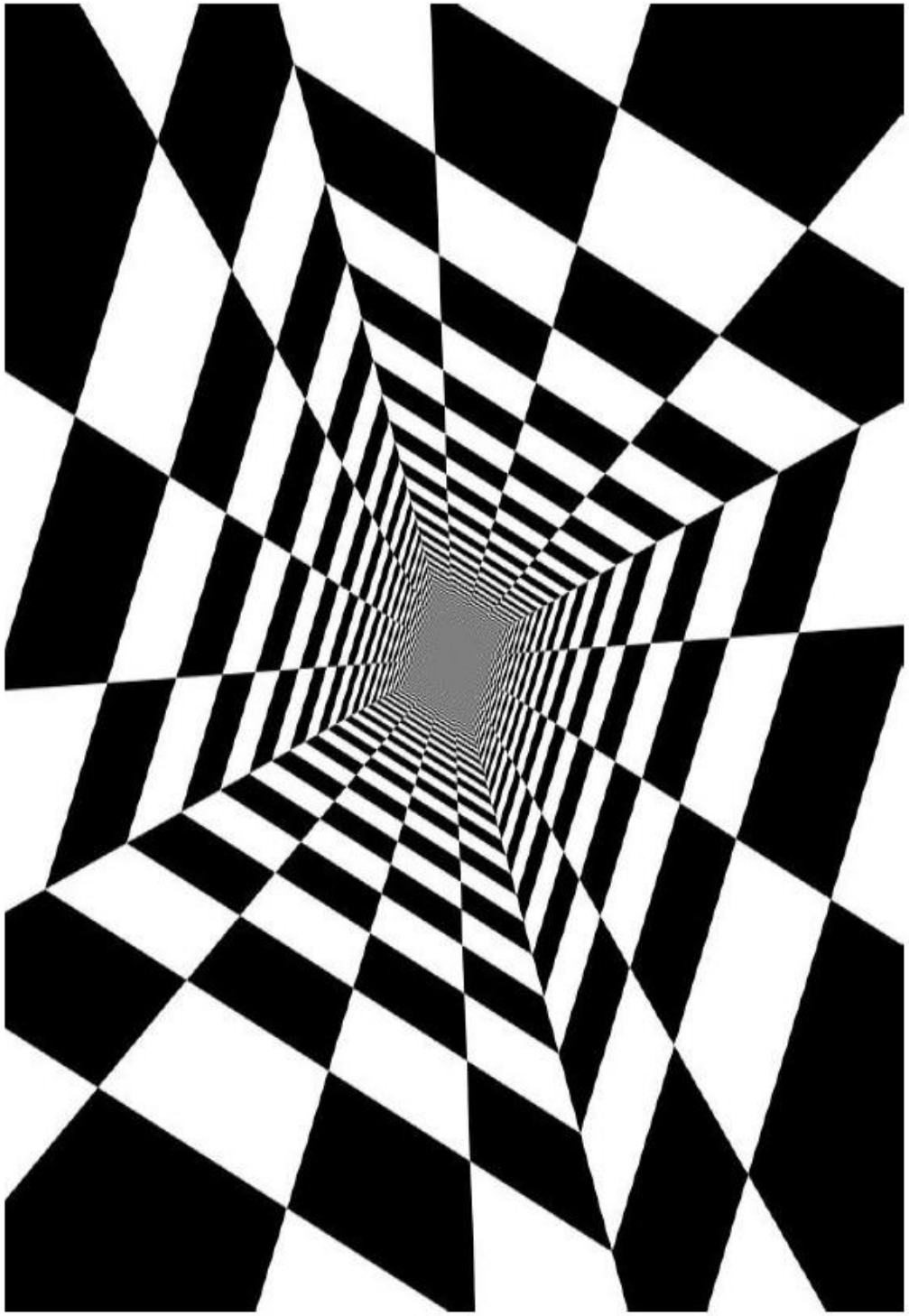

DIAGRAMME 12

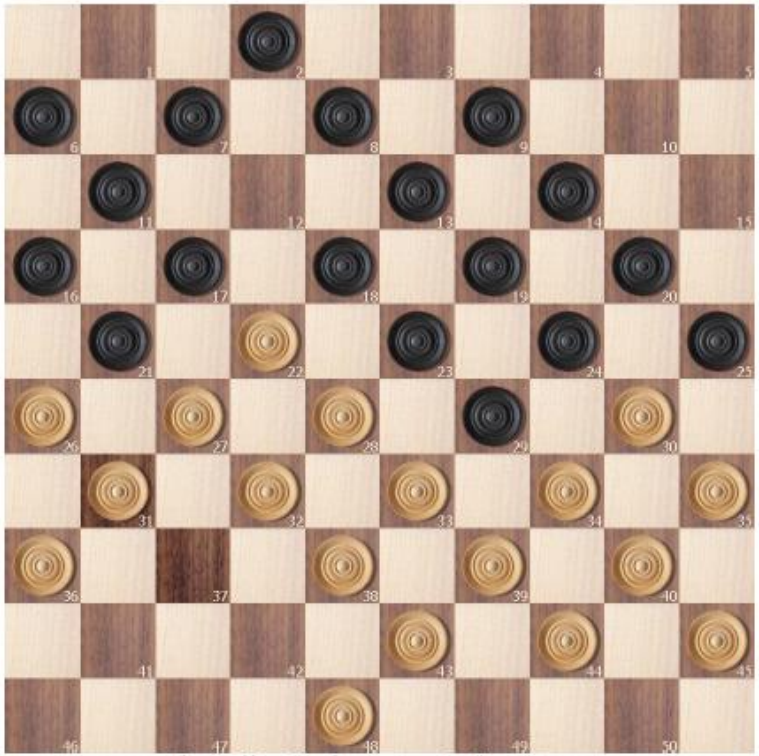

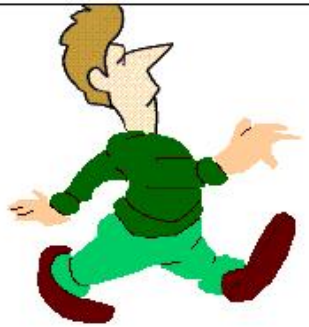

Famille déplacement des pions

Les blancs viennent de jouer 37-31

Pour gagner, avec les noirs, je dois jouer :

07-12 ? 08-12 ? Passer mon tour ?

Fils